Kvíz 20-26.4

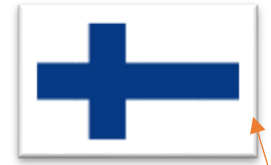

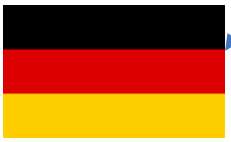

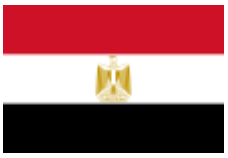

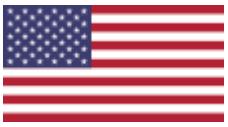

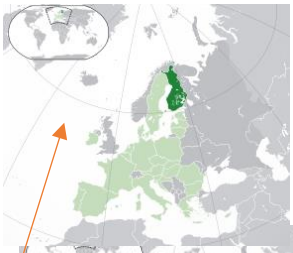

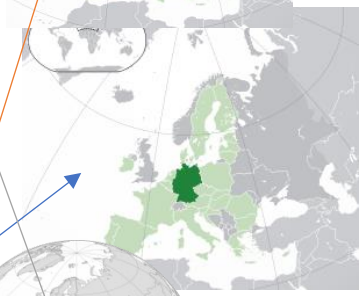

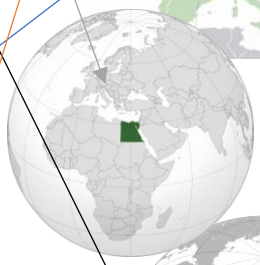

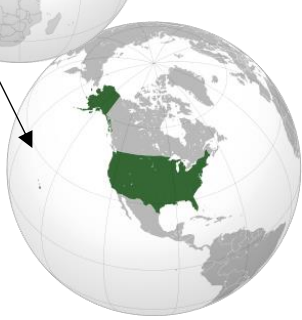

1, Spojte vlajky se státy a hlavním městem a mapou dané země.

Spolková republika Německo

Spojené státy americké

Finská republika

Egyptská arabská republika

Káhira

Washington, D.C.

Berlín

Helsinky

2, Z číslic a slov se stavte slovo.

Pi	100	le	……..
Pos	3	k	……..
Me	2	d	……..
Na	5	í	……..
8	ažit		……..
o	5		……..

NAPADÁ VÁS DALŠÍ SLOVA JEJICHŽ ČÁST JE ČÍSLO?

…….. ……..

…….. ……..

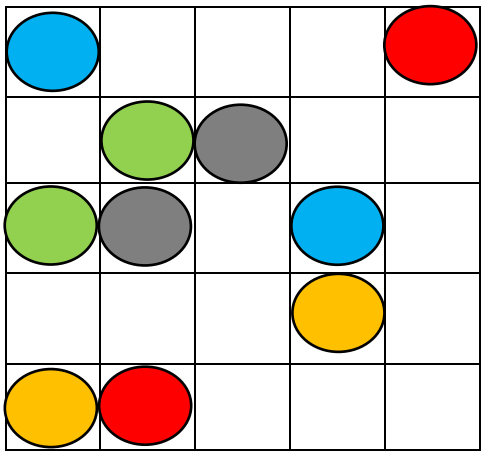

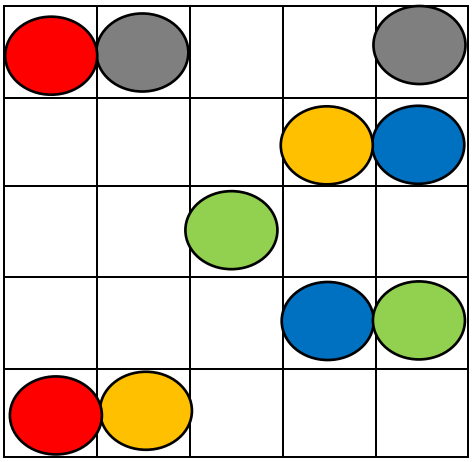

3, Propojte barvy tak, aby všechny pole byly obsazené a zároveň se čáry nekřížily.

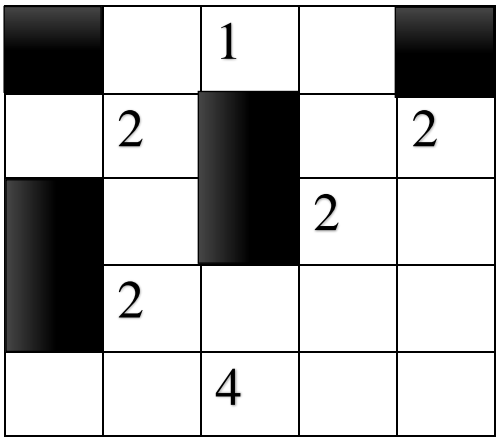

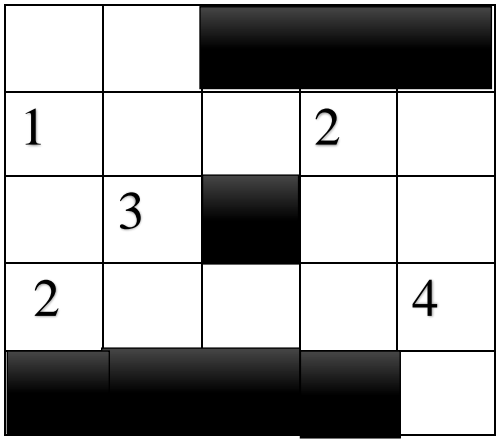

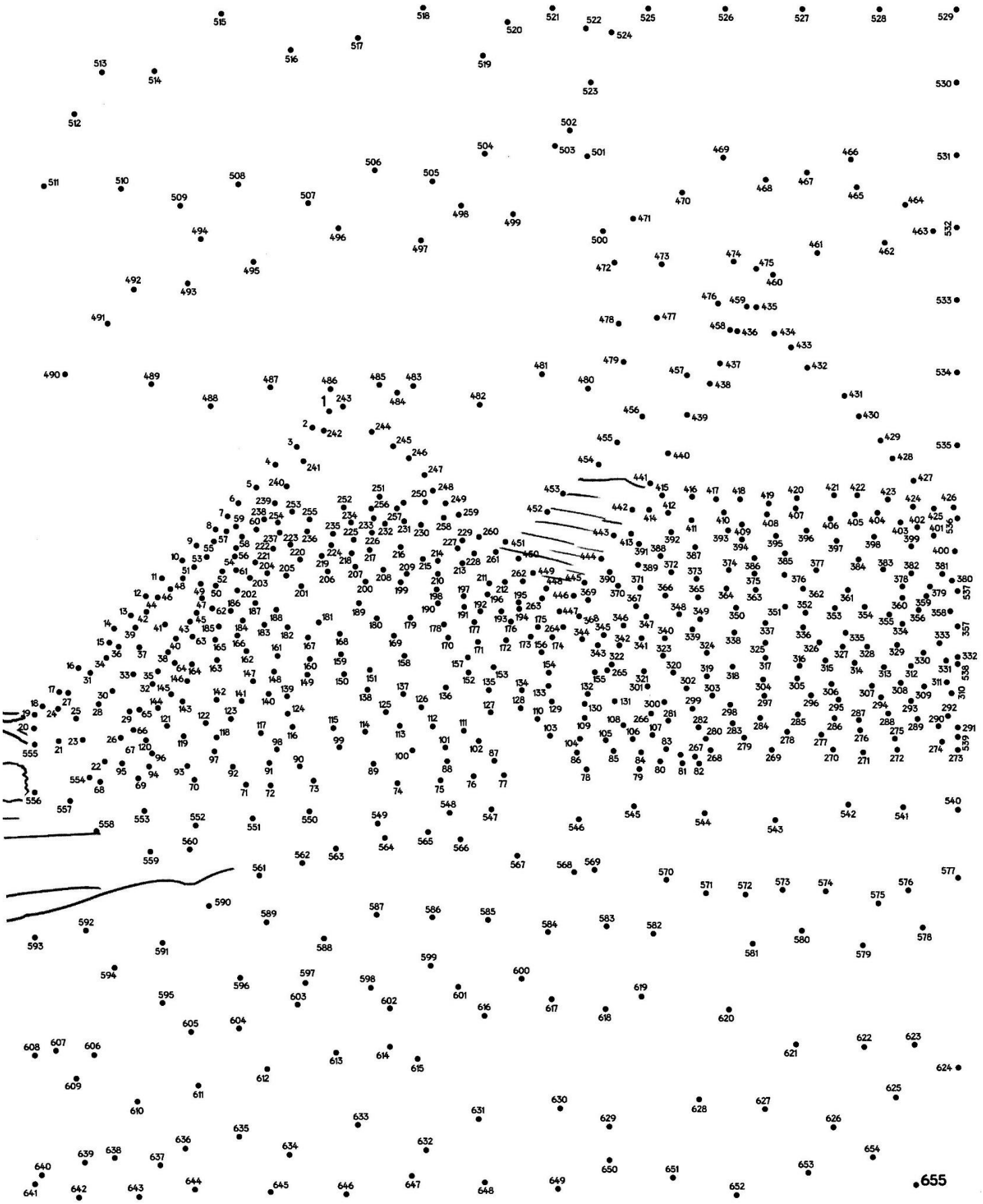

4, Z jednotlivých čtverců veďte kolmice tak, aby byly všechny pole plné. Počet plíček, které lze z políček vést je uveden v jednotlivých polích.

pyramidy v Gíze / pyramidy v Gíze, Egypt